San Bernardo

5° GUIA DE MATEMATICAS
KINDER A - B

Nombre: _____

Habilidades a trabajar:

* Emplear los números
* Representar números y cantidades

1.- Encierra en un O los números **8** que encuentres.

8 2 4 9 8

1 7 8 4 10

3 8 1 9 3

2

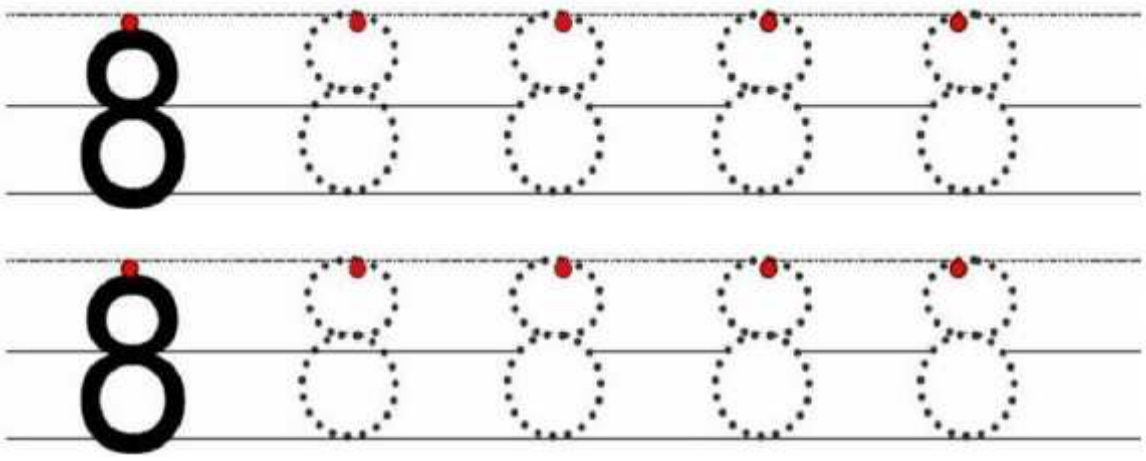

.- Grafica el número **8** siguiendo las líneas punteadas.

3

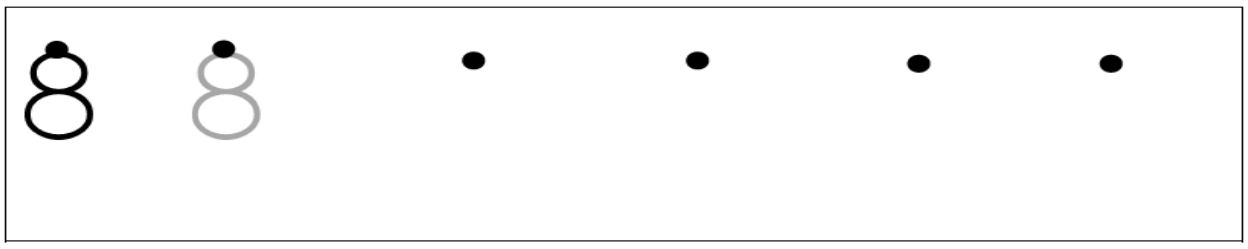

.- Escribe el número 8 con tu lápiz grafito

4

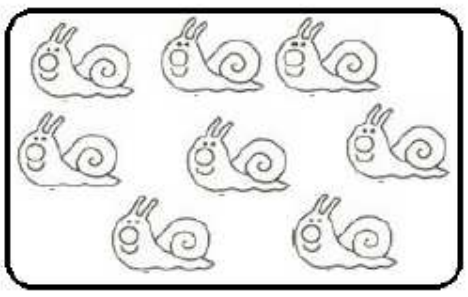

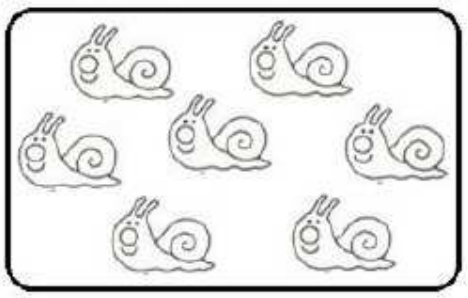

.- Cuenta y marca con una X el conjunto que tiene 8 caracoles

5.- Encierra en un O los números **9** que encuentres.

9 2 1 9 9

1 7 5 4 10

9 8 4 6 1

6

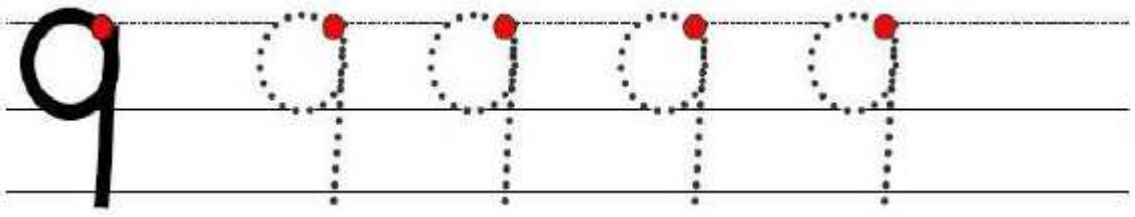

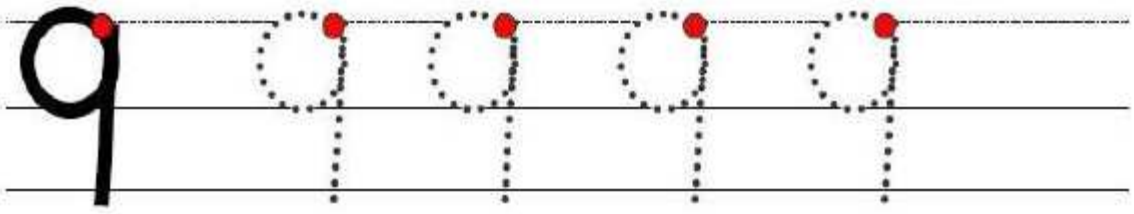

.- Grafica el número 9 siguiendo las líneas punteadas

7

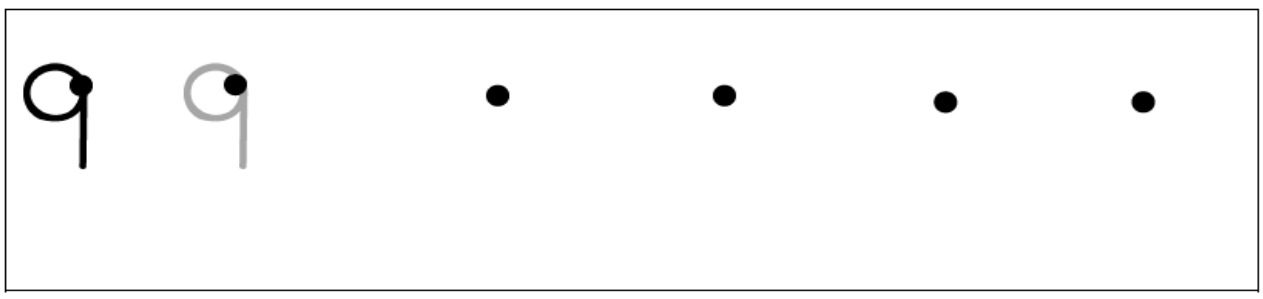

.- Escribe el número 9 con tu lápiz grafito

8

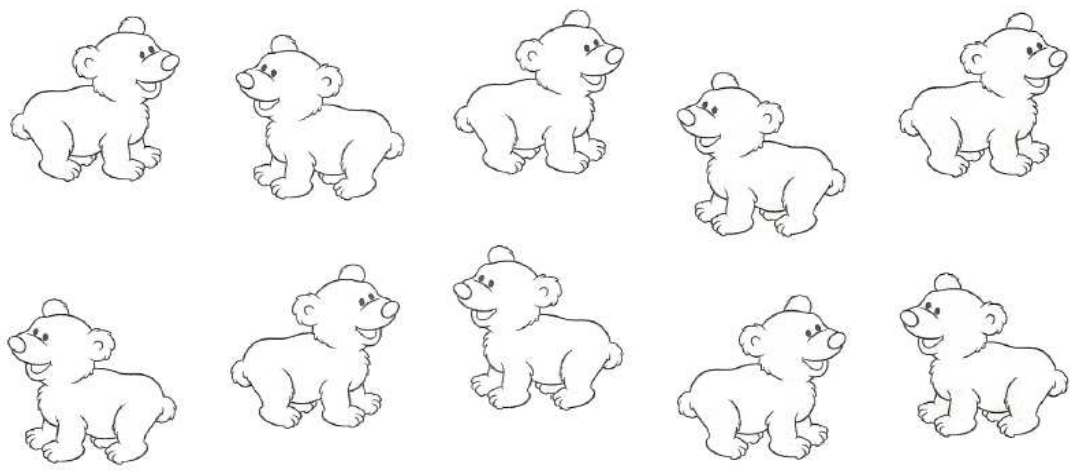

.- Pinta 9 osos pardos

9.- Encierra en un O los números **10** que encuentres.

4 2 10 9 8

10 7 5 1 10

4 6 1 6 1

10

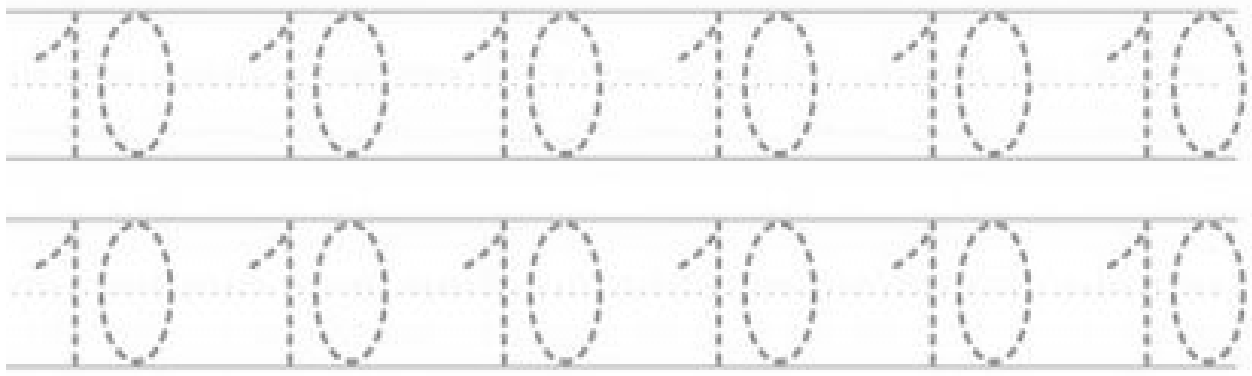

.- Grafica el número 10 siguiendo las líneas punteadas.

11

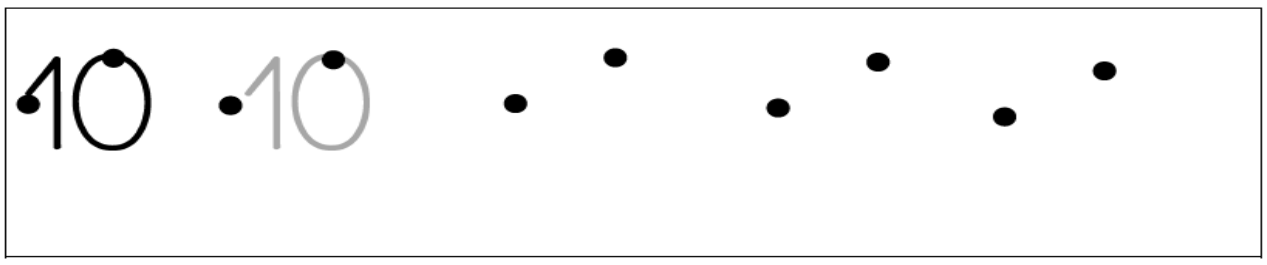

.- Escribe el número 10 con tu lápiz grafito

12

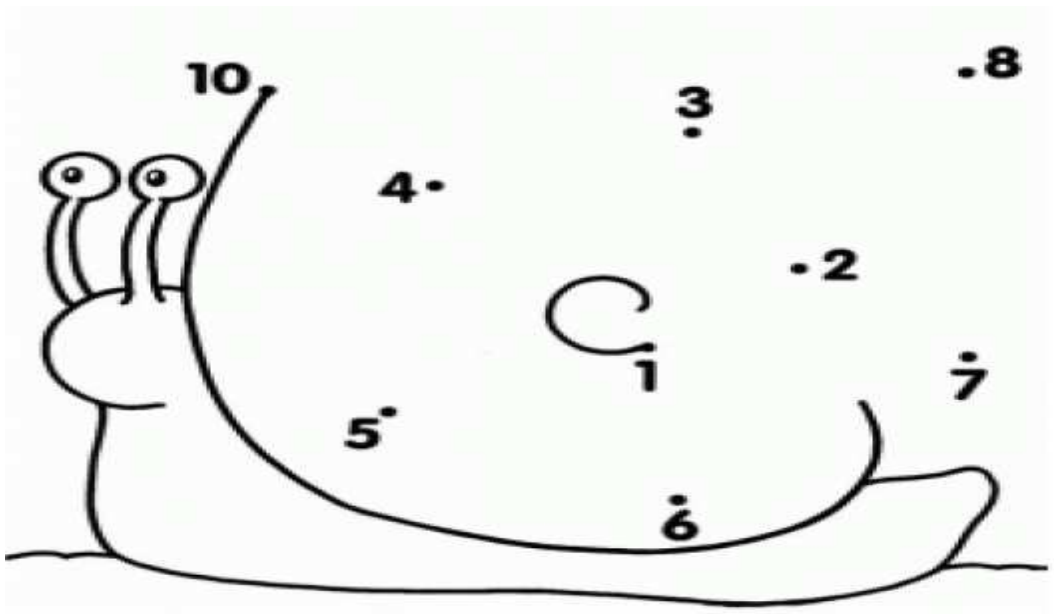

.- Une los puntos desde el número 1 al 10 y descubre una sorpresa. Pinta el dibujo.

13.- Escucha las instrucciones y responde

a) Dibuja las manzanas que faltan para completar 10 en cada árbol 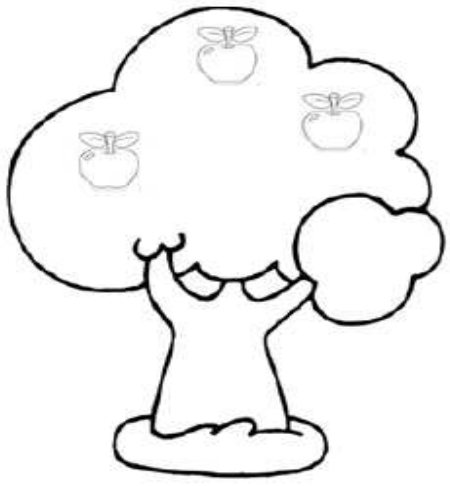	**b)** Cuenta las flores que tiene el jardín y escribe el número en el recuadro. 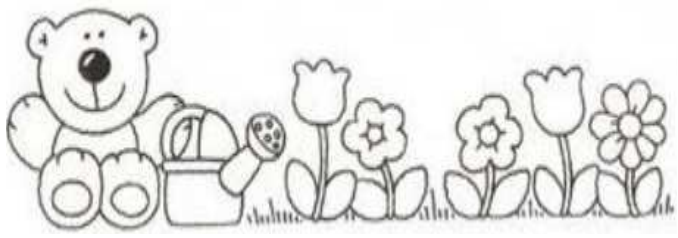

14

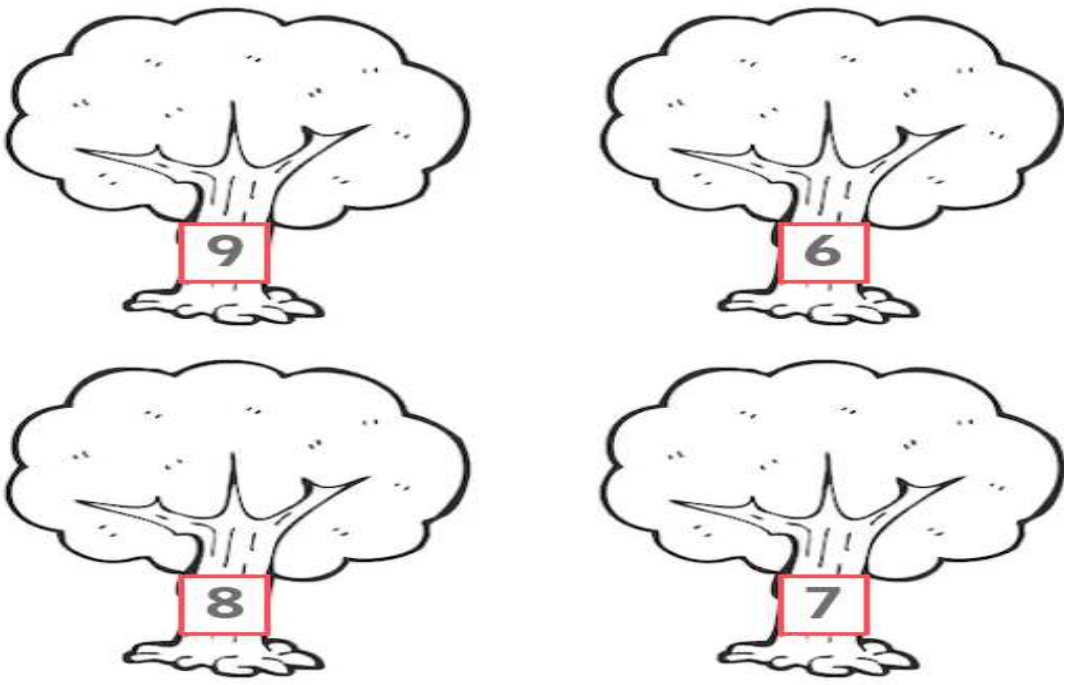

.- Dibuja y pinta la cantidad de manzanas que se indican en cada tronco del árbol.

15.-

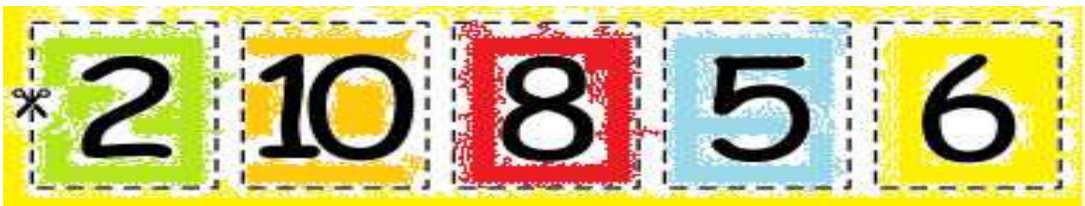

Recorta los números y pégalos en el lugar correcto

1		3	4	
	7		9	