COLEGIO DOMINGO EYZAGUIRRE
SAN BERNARDO / /EL BOSQUE
ASIGNATURA: MATEMÁTICA
PROFESORA/PROFESOR: ANNIA DOMINGUEZ

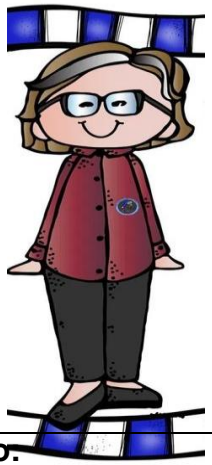

# PRUEBA FORMATIVA

| | |
|---|---|
| **Nombre:** | **Curso:** |
| **Fecha inicio: JULIO** | **Fecha Término: JULIO** |

**Descripción Curricular de la Evaluación**

| | |
|---|---|
| **Objetivos a evaluar** | **OA9** |
| **Habilidades a evaluar** | ***Resolver, representar, completar*** |

1.-

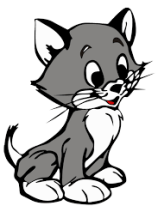

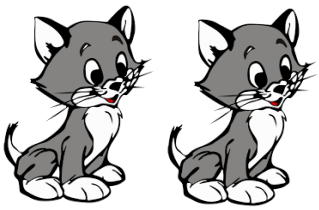

Acuérdate de la guía n°7 y las adiciones que aprendiste

Serás capaz de resolver este desafío?

Desarrolla los ejercicios en forma simbólica

=

Hay y llegan

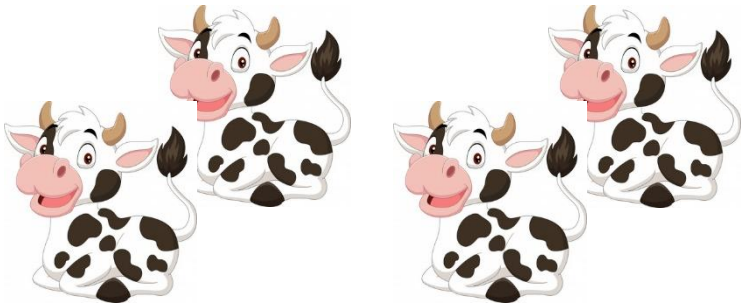

Hay y llegan

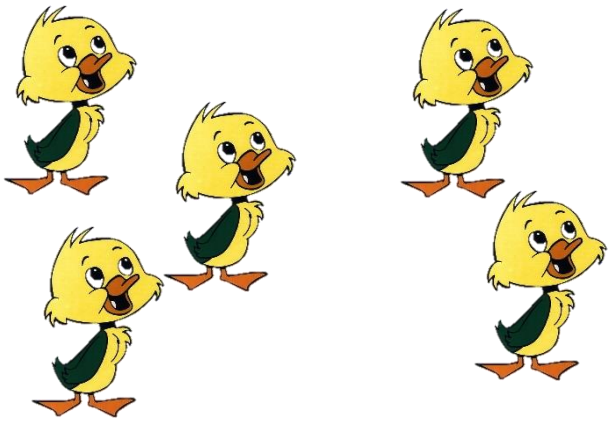

=

Hay y llegan

Completa los △ con la cantidad de objetos que hay, luego resuelve las adiciones.

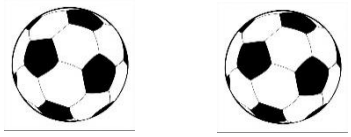

△ + △ = △

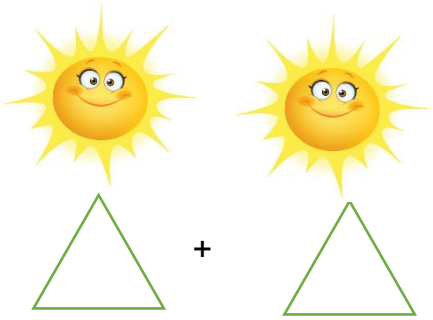

+ =

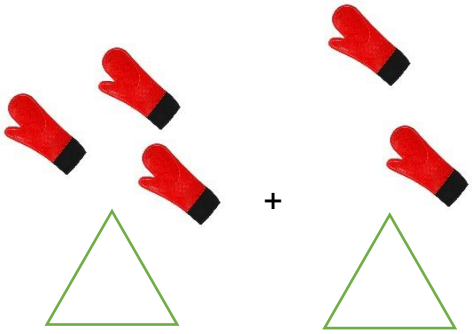

+ =

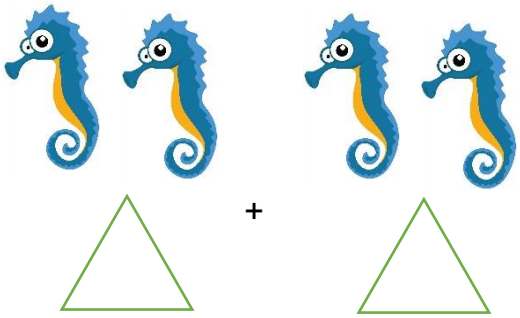

+ =

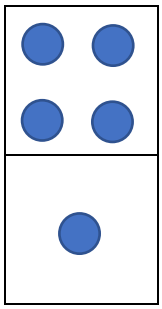

¿Cuántas hay en total?

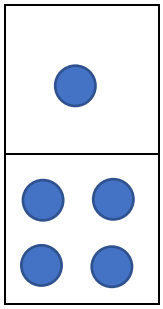

4

\+ 1

_____

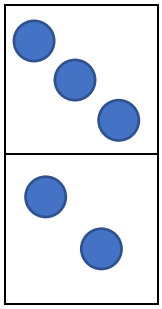

1

\+ 4

_____

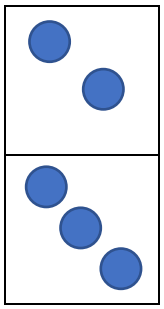

3

\+ 2

_____

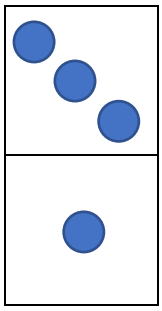

2

\+ 3

_____

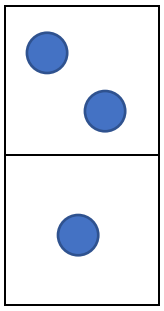

3

\+ 1

_____

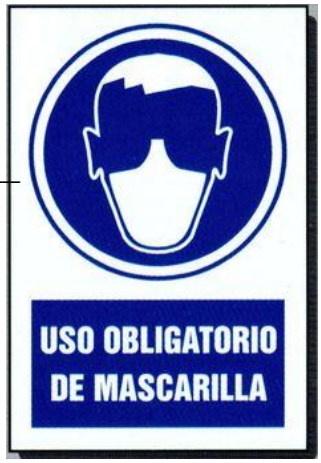

2

\+ 1

_____

Observa la cinta numerada y completa

| | | | | | | | | | | | | | | | | | | | |
|---|---|---|---|---|---|---|---|---|---|---|---|---|---|---|---|---|---|---|---|
| 1 | 2 | 3 | 4 | 5 | 6 | 7 | 8 | 9 | 10 | 11 | 12 | 13 | 14 | 15 | 16 | 17 | 18 | 19 | 20 |

Escribe  3 números mayores (>) que 2

Escribe 3 números menores que 20

¿Cuántos hay? Escribe el número en cada círculo

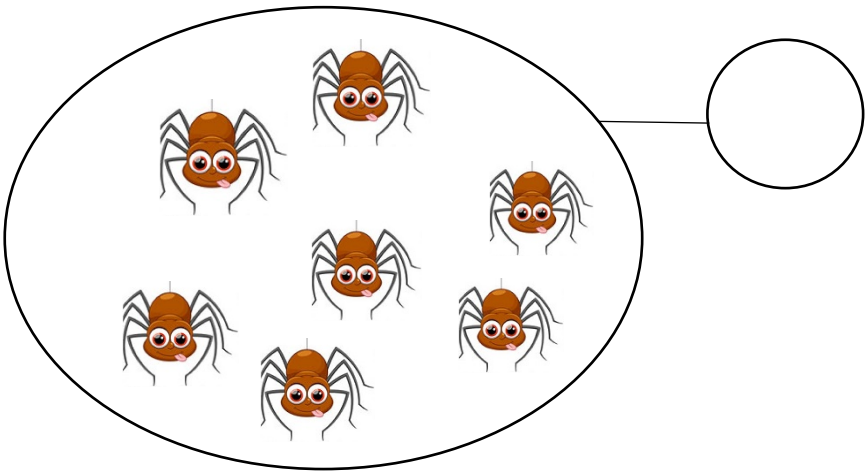

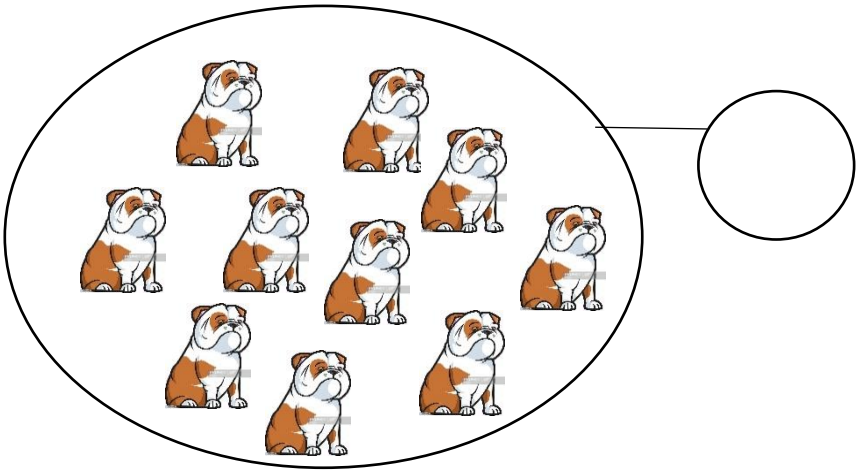

Forma conjuntos de 10 elementos cada uno, es decir, una decena y enciérralos con una línea

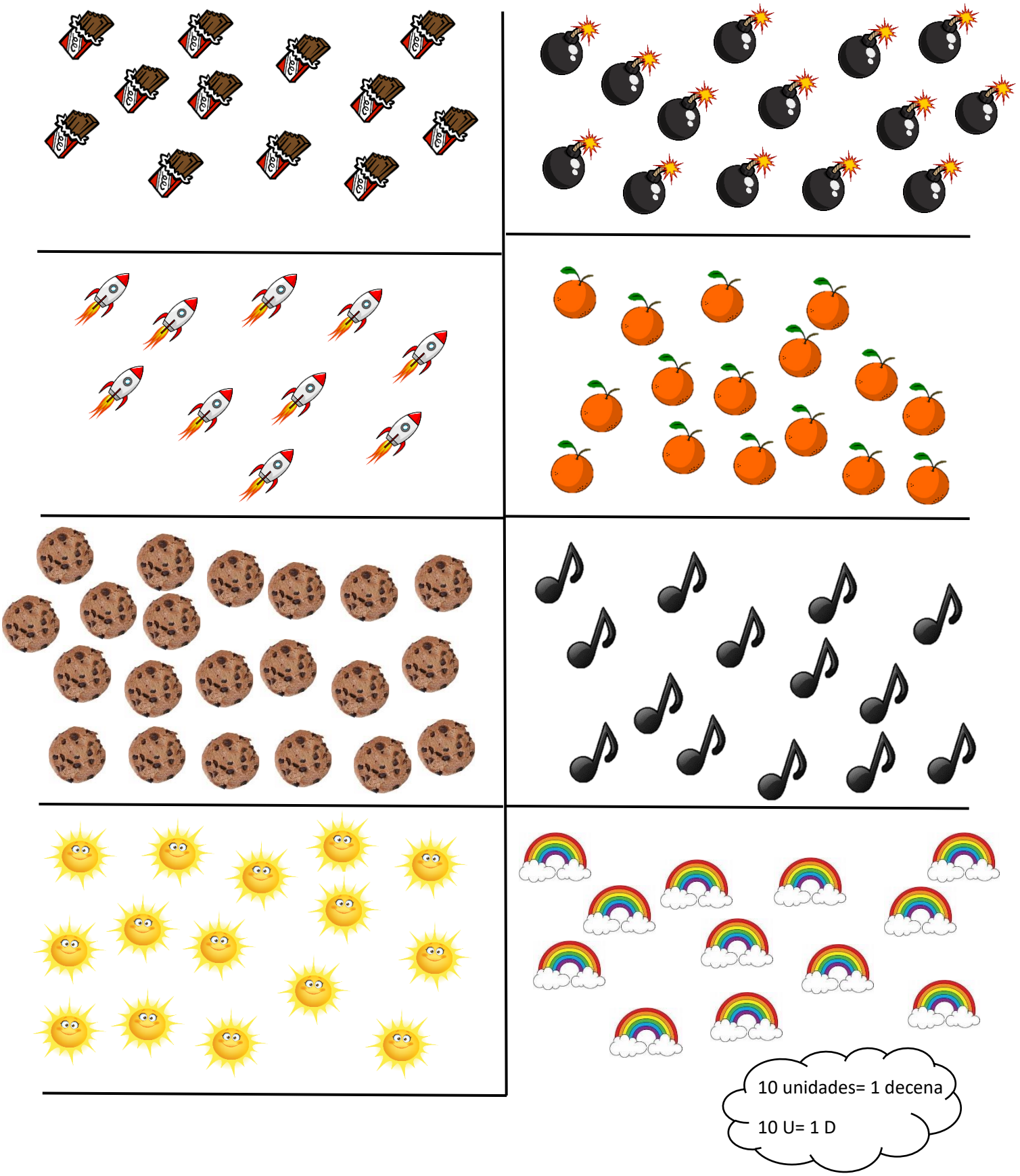

10 unidades= 1 decena

10 U= 1 D

Extiende las siguientes secuencias (completar)
Marca con una X lo que continúa

| | |
|---|---|
| 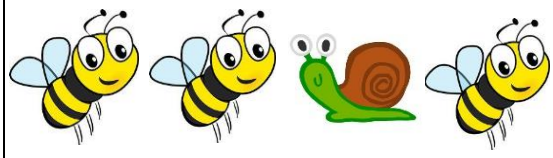 _____ | 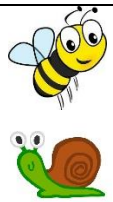 |
| 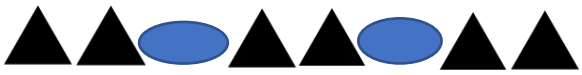 _____ | 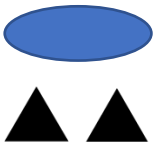 |
| 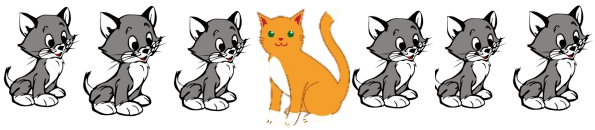 _____ | 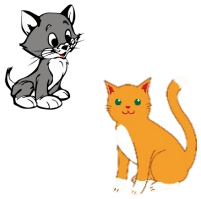 |
| 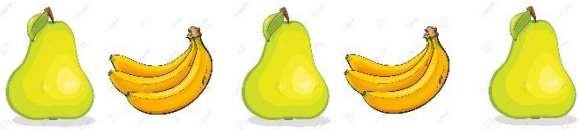 _____ | 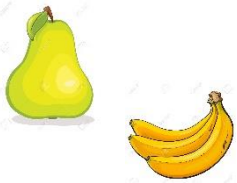 |
| 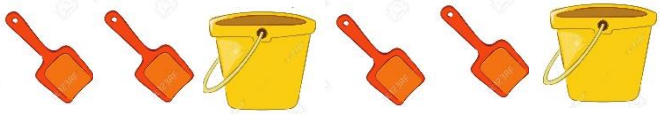 _____ | 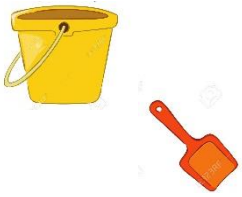 |

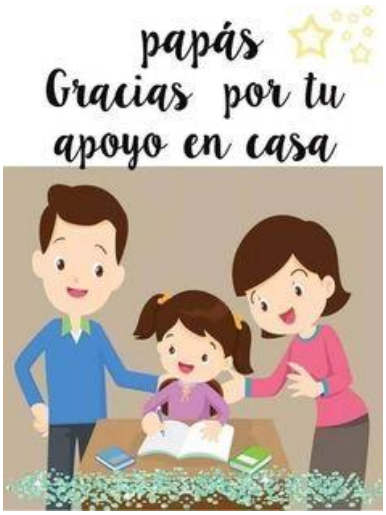