COLEGIO DOMINGO EYZAGUIRRE
SAN BERNARDO / /EL BOSQUE

ASIGNATURA: MATEMÁTICA
PROFESOR (a): ANNIA DOMÍNGUEZ RAMÍREZ
NANCY VILLASECA
ASISTENTE DE AULA: GABRIELA LEIVA DÍAZ
BIANNYS MENDEZ

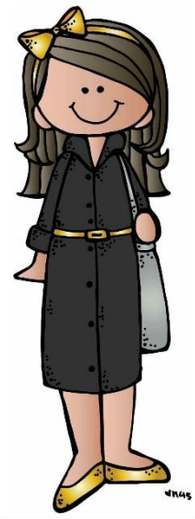

Prueba formativa N°2

Nombre:	**Curso: 1er Año**
Fecha inicio:	**Fecha Término**

Descripción Curricular de la Evaluación

Nivel	**N°1**
Eje	**Geometría**
Objetivos (sólo los números)	**OA 13**
Habilidades a evaluar	***Argumentar y comunicar sus procedimientos en la resolución de situaciones matemáticas.***
Actitud a trabajar	***Abordar de manera creativa y flexible la búsqueda de soluciones a problemas.***

Concepto: Lateralidad (derecha izquierda)

1.-

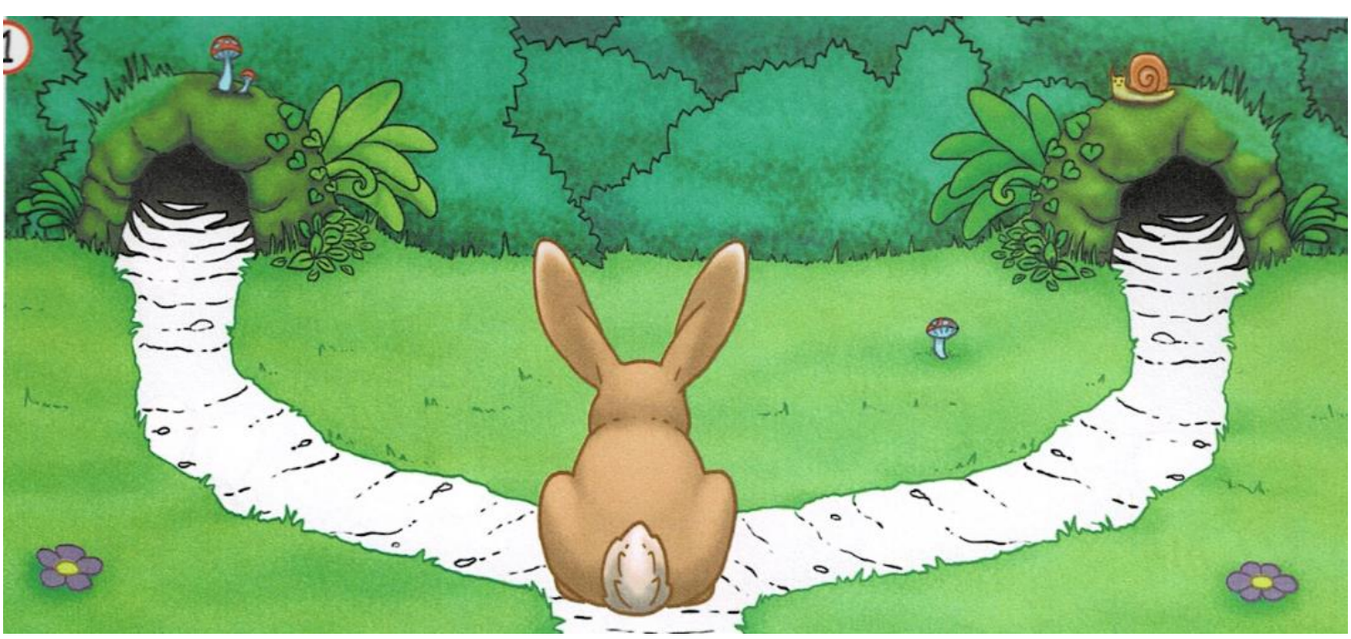

Ayuda al conejo a llegar a la madriguera que está al lado derecho (traza el camino.

2.-

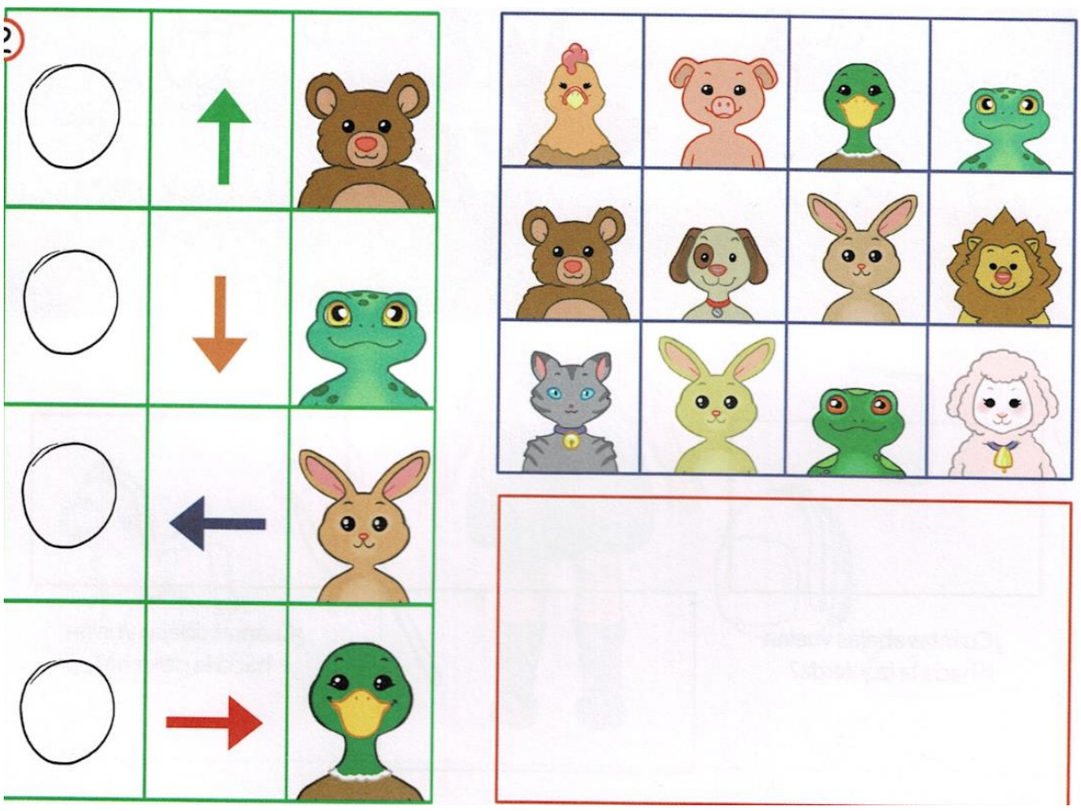

Observa la tabla verde y juega a leer la simbología. Según las pistas de la tabla verde, descubre el animal que debes encerrar en la tabla azul. (ejemplo encierra el animal que está arriba del oso).

En el recuadro rojo dibuja los animales que encerraste.

3.-

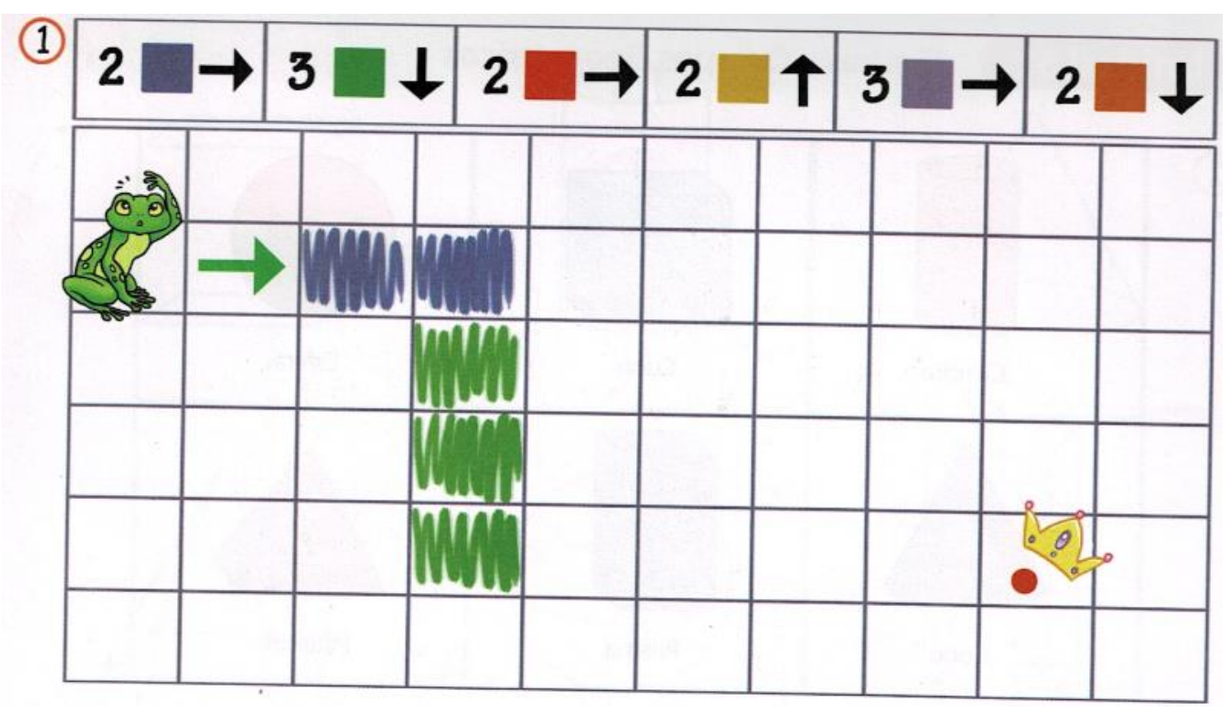

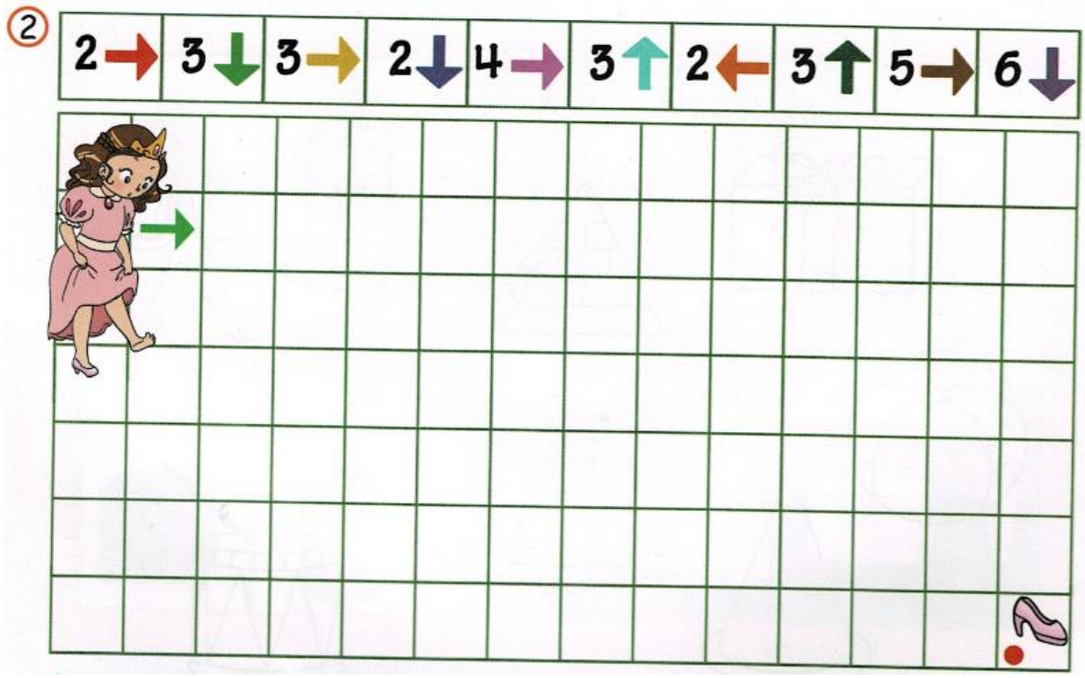

El rey sapo perdió su corona. Ayúdalo a encontrar su corona, pintando la cantidad de cuadros que indica la tabla. Para seguir el camino observa la dirección de las flechas. Fíjate en el ejemplo.

4-.

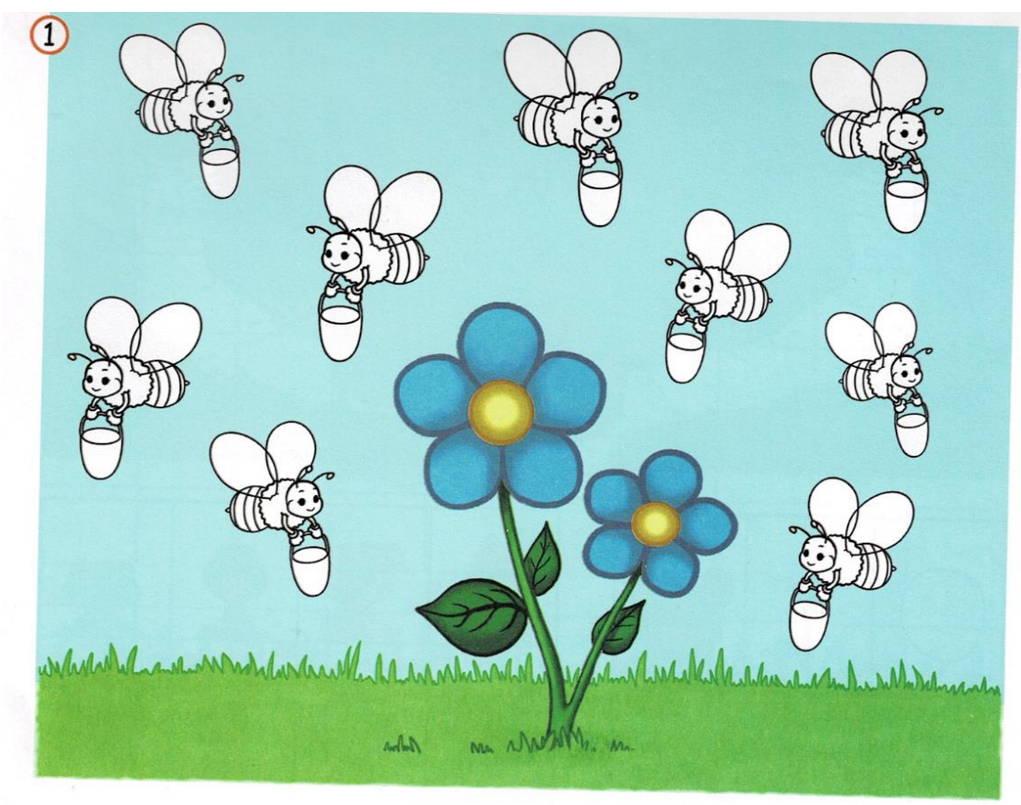

1) Pinta de color naranja las abejas que vuelan hacia la derecha, y de color amarillo las que vuelan hacia la izquierda

2) Escucha cada pregunta y escribe la respuesta en el recuadro con la ayuda de tu mamá o un adulto

2

¿Cuántas abejas vuelan hacia la izquierda?

¿Cuántas hay en total?

¿Cuántas abejas vuelan hacia la derecha?

5-

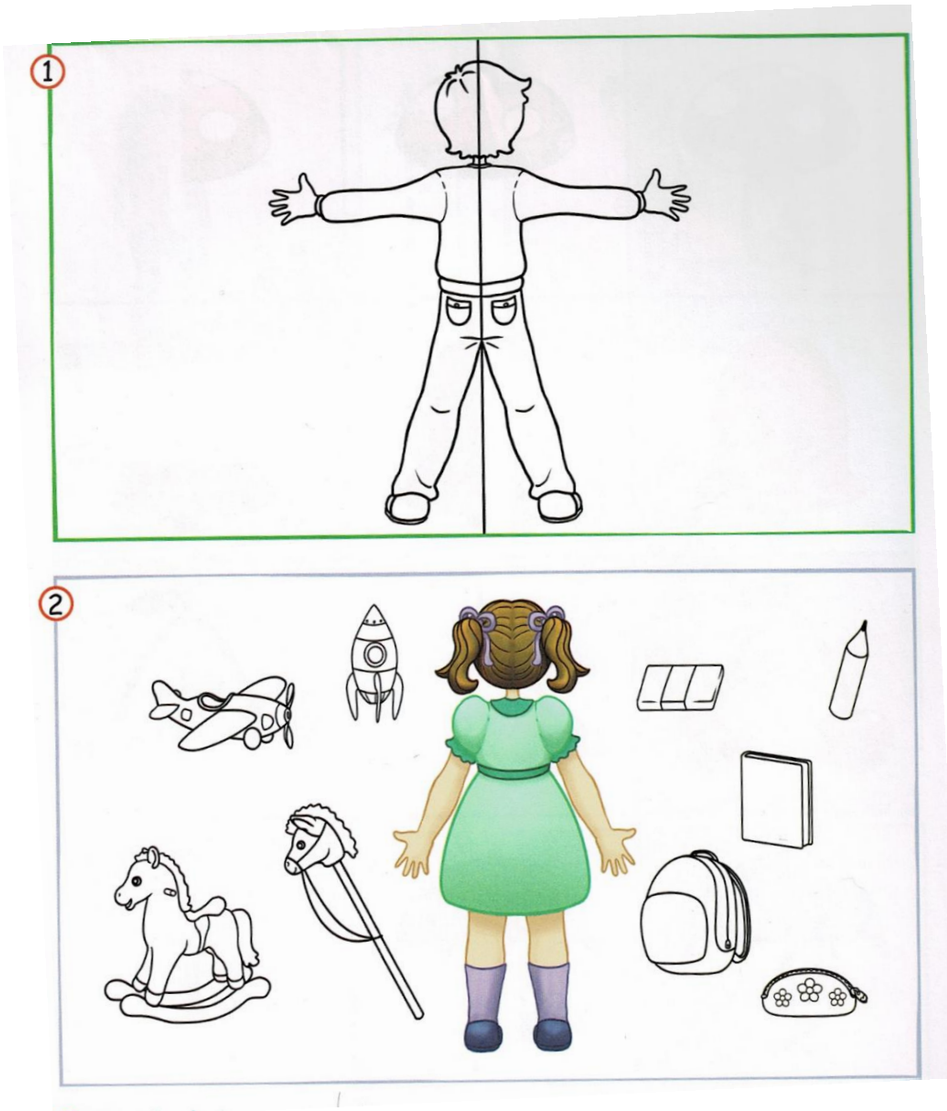

Pinta de color azul el lado izquierdo del niño y de color rojo el lado derecho. Dibuja una fruta a la izquierda del niño y a la derecha lo que tu quieras

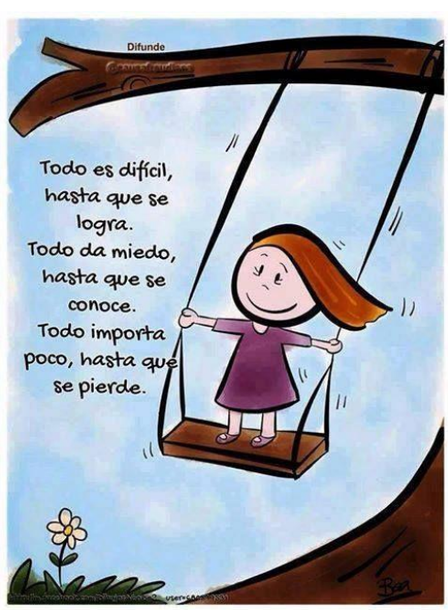

*Pinta de color azul los objetos que están al lado izquierdo de la niña y de color rojo los que están al lado derecho. ¿Qué objetos se encuentran al lado izquierdo de la niña? ¿Cuáles se encuentran al lado derecho?